उल्लास

कृतिपत्रिका

4. आपल्या अवती-भोवती

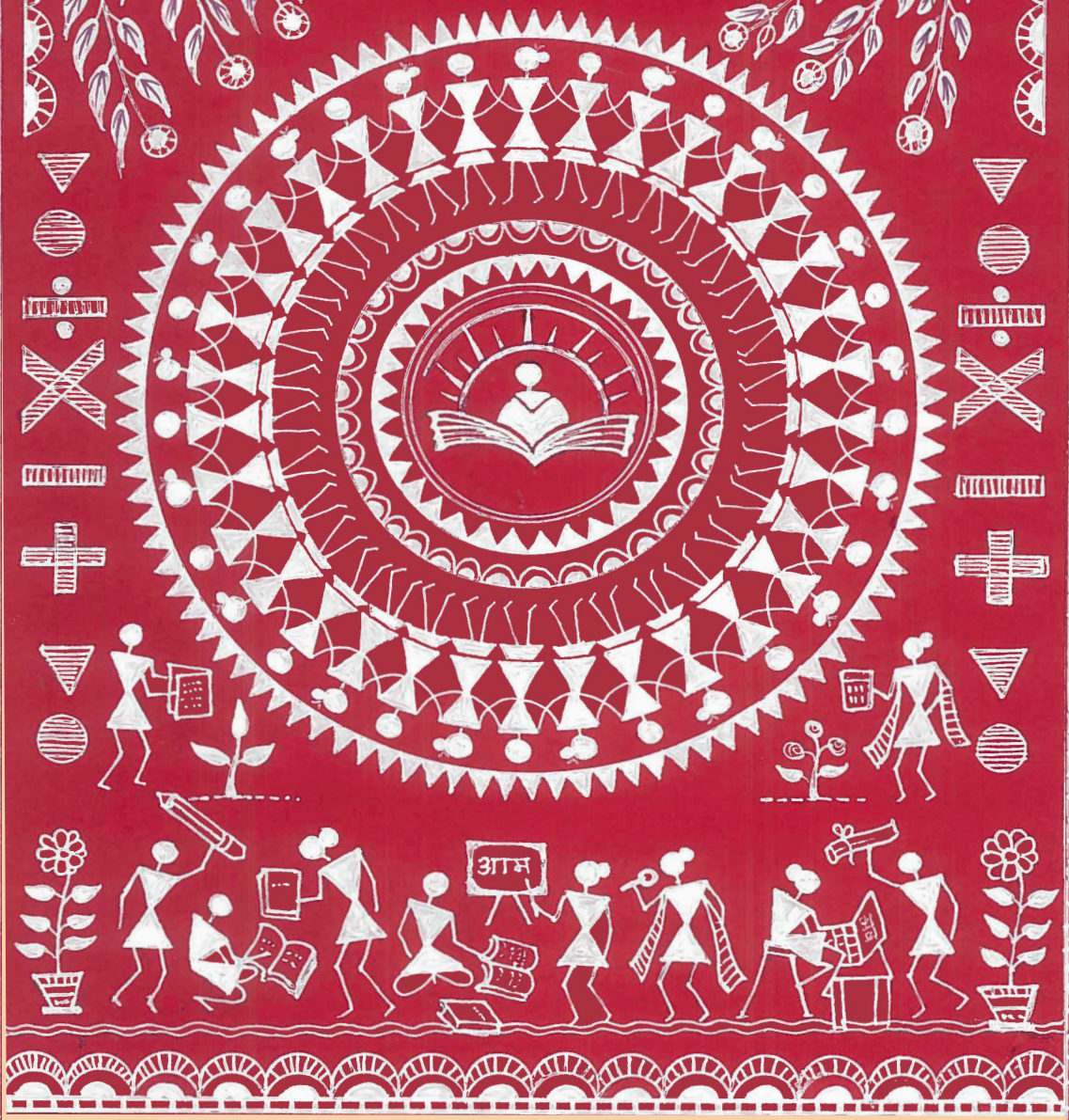

राज्य शैक्षणिक संशोधन व प्रशिक्षण परिषद, महाराष्ट्र, पुणे.

राज्य साक्षरता केंद्र

कृतिपत्रिका - 1

4. आपल्या अवती-भोवती

- खालील चित्रांचे निरीक्षण करा व सुरुवातीच्या अक्षराला वर्तुळ (◯) करा.

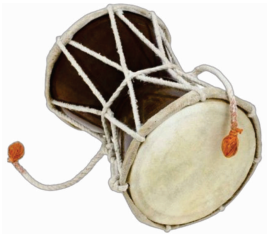

डमरू

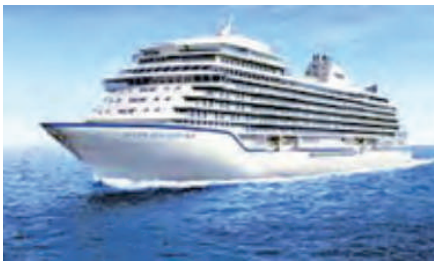

जहाज

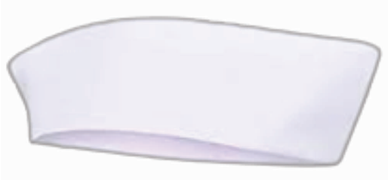

टोपी

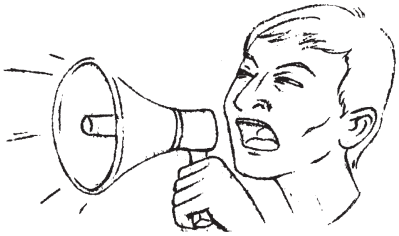

भोंगा

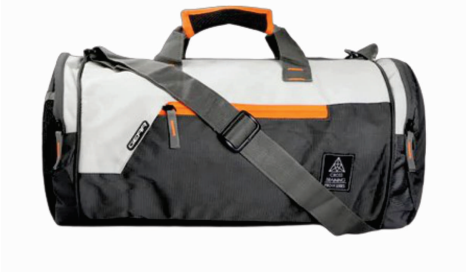

बॅग

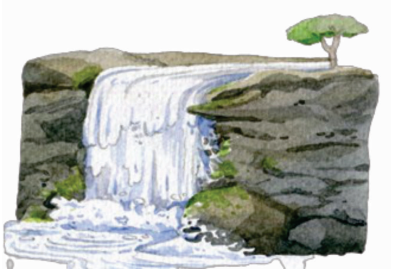

झरा

अध्ययन निष्पत्ती क्र. 2, 7

- आम्ही शिकलो : चित्राचे निरीक्षण करून चित्रातील सुरुवातीचे अक्षर ओळखायला शिकलो.

कृतिपत्रिका - 2

4. आपल्या अवती-भोवती

- चित्र बघा व चित्राच्या नावाचे सुरवातीचे अक्षर लिहा.

आई _____

दंगल _____

मीरा _____

बाबा _____

कमल _____

इकडे _____

रवी _____

इमारत _____

अध्ययन निष्पत्ती क्र. 14

- आम्ही शिकलो : शब्द बघून जसेच्या तसे लिहायला शिकलो.

कृतिपत्रिका - 3

4. आपल्या अवती-भोवती

- चित्र बघा व चित्राच्या नावाचे सुरुवातीचे अक्षर लिहा.

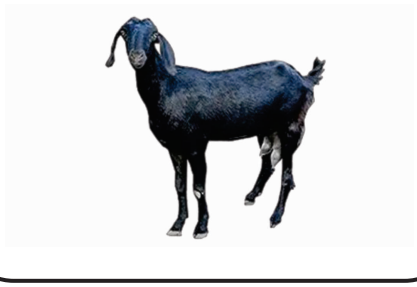

ब

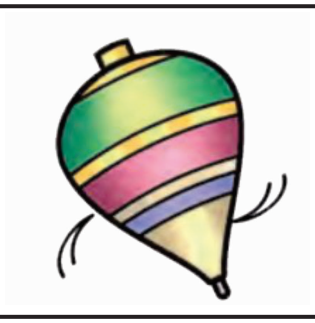

_____

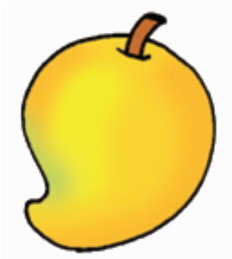

_____

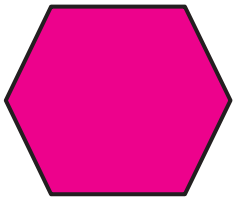

_____

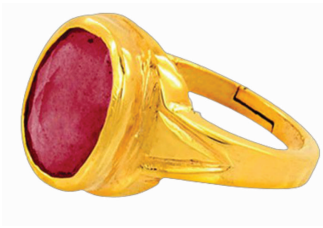

_____

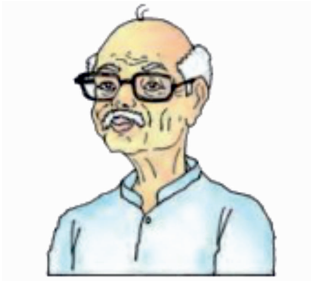

_____

अध्ययन निष्पत्ती क्र. 7, 14

- आम्ही शिकलो : अक्षर ओळखून लेखन करायला शिकलो.

कृतिपत्रिका - 4

4. आपल्या अवती-भोवती

- खालील चित्रे बघून त्यांची नावे लिहा.

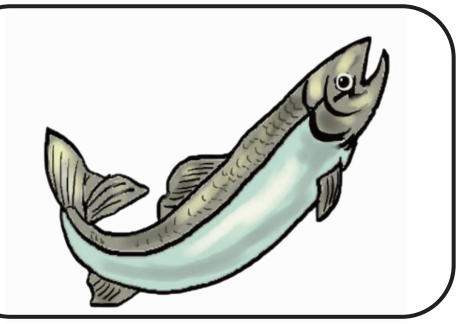

_____

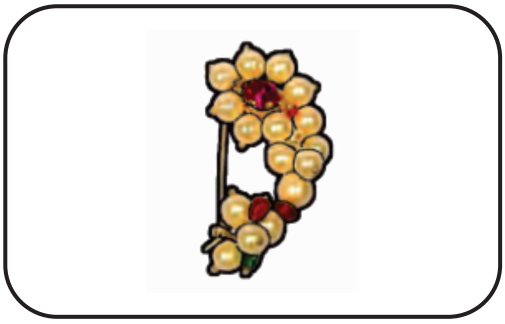

_____

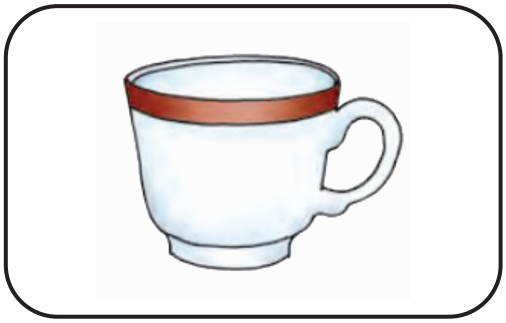

_____

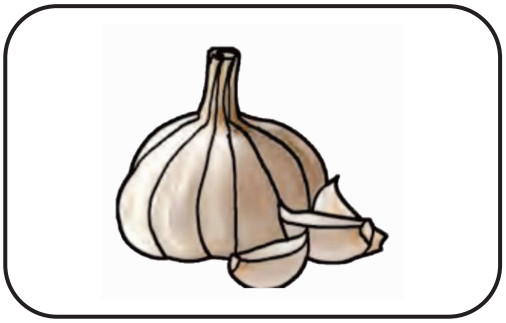

_____

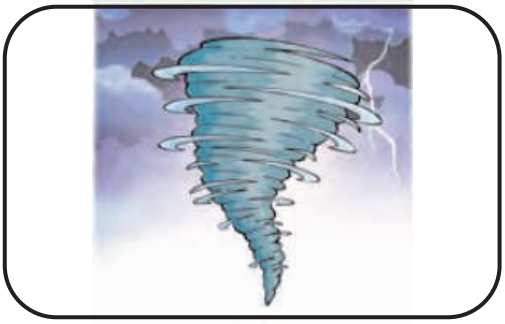

_____

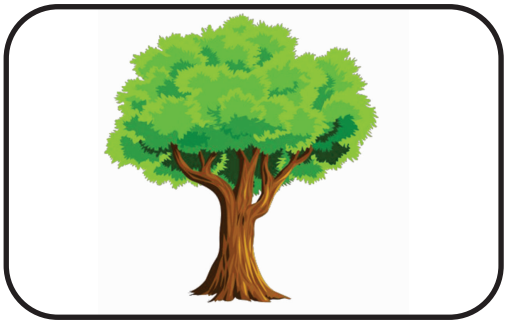

_____

अध्ययन निष्पत्ती क्र. 7, 14

- आम्ही शिकलो : चित्रे बघून त्यांची नावे लिहायला शिकलो.

कृतिपत्रिका - 5

4. आपल्या अवती-भोवती

- पुढील अक्षरांपासून सुरू होणारे शब्द लिहा.

उदा. व – **वाघ**

1) **श** _____ 2) **ड** _____

3) **ए** _____ 4) **ऐ** _____

5) **व** _____ 6) **प** _____

7) **म** _____ 8) **ब** _____

अध्ययन निष्पत्ती क्र. 11, 12, 14

- आम्ही शिकलो : दिलेल्या अक्षरांपासून सुरू होणारे शब्द लिहायला शिकलो.

कृतिपत्रिका - 6

4. आपल्या अवती-भोवती

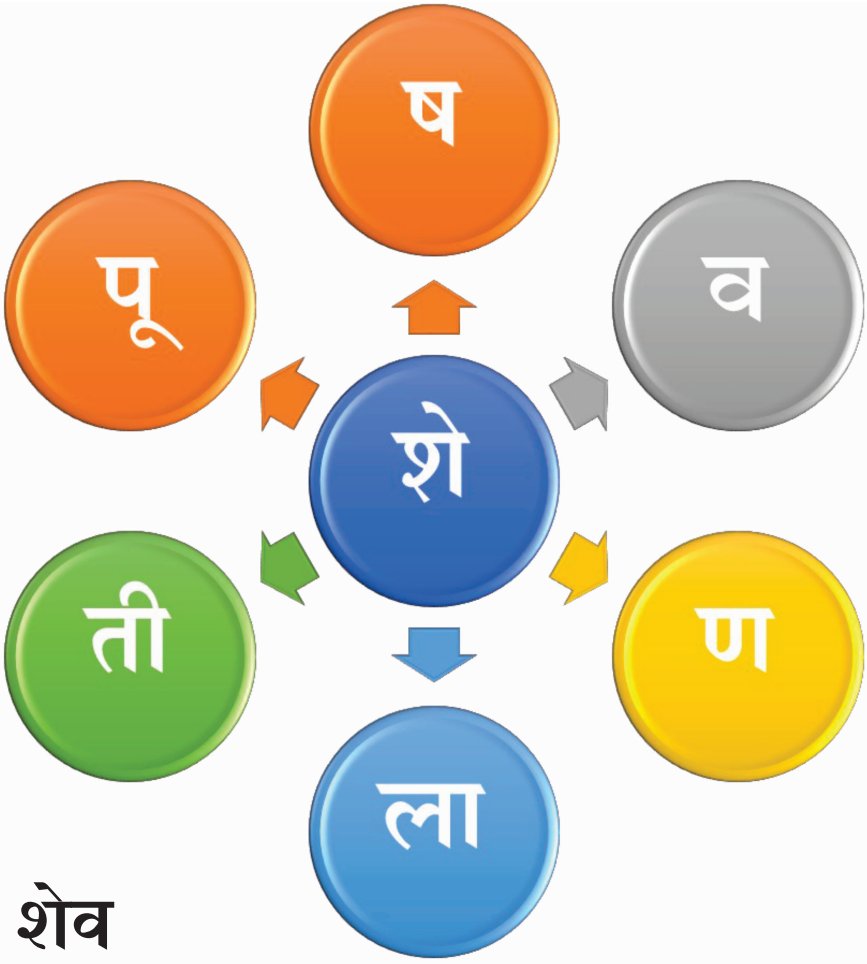

- वर्तुळातील अक्षराला वर्तुळाबाहेरील अक्षरांशी जोडून शब्द तयार करा व लिहा.

उदा. शेव

1) _____ 2) _____ 3) _____

4) _____ 5) _____ 6) _____

अध्ययन निष्पत्ती क्र. 5, 14

- आम्ही शिकलो : अक्षरे जोडून शब्द बनवायला शिकलो.

कृतिपत्रिका - 7

4. आपल्या अवती-भोवती

- मोजा व संख्या लिहा.

5 दशक 3 एकक

1) 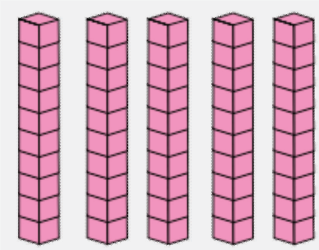 + 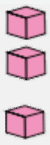 = ☐

7 दशक 8 एकक

2) 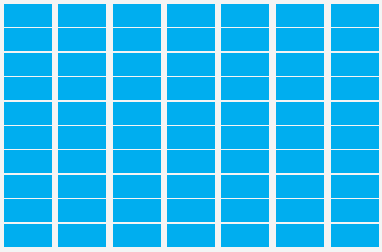 + 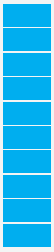 = ☐

6 दशक 6 एकक

3) 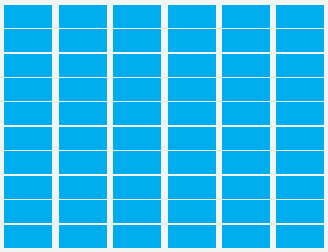 + 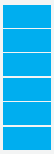 = ☐

6 दशक 4 एकक

4) 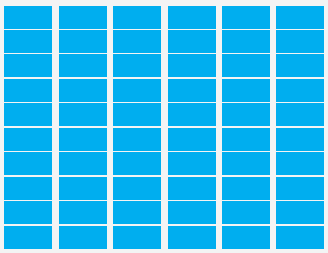 + 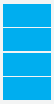 = ☐

अध्ययन निष्पत्ती क्र. 1, 2, 3, 4

- आम्ही शिकलो : दशक आणि एकक अंकांना जोडून संख्या तयार करायला शिकलो.

कृतिपत्रिका - 8

4. आपल्या अवती-भोवती

- दशक आणि एकक अंकांना जोडून संख्या तयार करा.

जसे :

1) $60 + 4 =$ ☐

2) $70 + 3 =$ ☐

3) $80 + 5 =$ ☐

4) $90 + 8 =$ ☐

5) $60 + 7 =$ ☐

6) $40 + 9 =$ ☐

7) $50 + 3 =$ ☐

8) $90 + 9 =$ ☐

अध्ययन निष्पत्ती क्र. 1, 2, 3, 4

- आम्ही शिकलो : दशकात एकक मिळवून संख्या तयार करायला शिकलो.

कृतिपत्रिका - 9

4. आपल्या अवती-भोवती

- रिकाम्या जागी योग्य क्रमाने संख्या लिहा.

उदा. :

1	2	3	4	5	6	7	8	9	10

21	____	____	24	25	____	____	____	29	____

____	42	____	____	45	____	____	____	____	50

____	____	63	____	____	____	____	68	____	____

71	____	____	74	75	____	____	____	79	____

91	____	____	____	____	96	____	____	____	100

अध्ययन निष्पत्ती क्र. 1

- आम्ही शिकलो : संख्या क्रमाने लिहायला शिकलो.

कृतिपत्रिका - 10

4. आपल्या अवती-भोवती

- पुढीलपैकी कोणती धनराशी मोठी आहे, ते लिहा.

धनराशी	मोठी धनराशी
उदा. ₹ 68 की ₹ 78	₹ 78
1) ₹ 85 की ₹ 55	
2) ₹ 59 की ₹ 50	
3) ₹ 59 की ₹ 50	
4) ₹ 35 की ₹ 45	
5) ₹ 75 की ₹ 45	
5) ₹ 48 की ₹ 41	

अध्ययन निष्पत्ती क्र. 1, 5

- आम्ही शिकलो : लहान-मोठी राशी ओळखायला शिकलो.

कृतिपत्रिका - 11

4. आपल्या अवती-भोवती

- कमलाने 42 रुपयांची साखर घेतली व 35 रुपयांचे शेंगदाणे घेतले, तर तिने दुकानदाराला किती रुपये दिले?

साखरेची किंमत 42 रुपये	नोटा 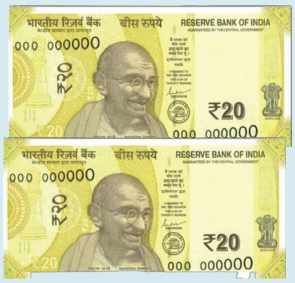	नाणी 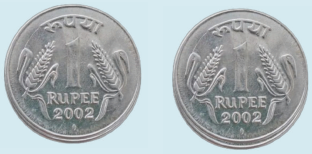
शेंगदाण्यांची किंमत 35 रुपये	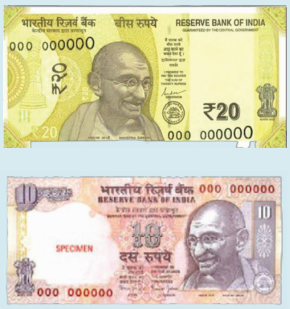	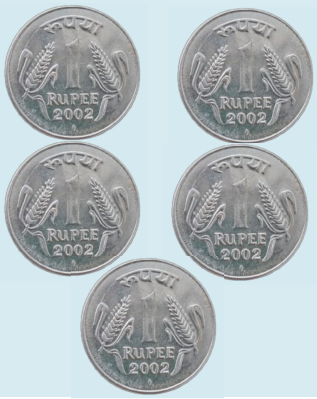
कमलाने दुकानदाराला दिलेले एकूण रुपये = _____	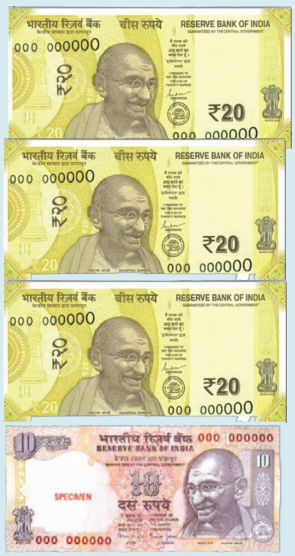	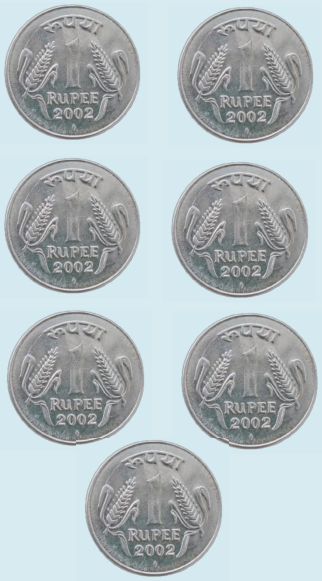

अध्ययन निष्पत्ती क्र. 1, 3, 5, 11

- आम्ही शिकलो : नाणी व नोटांची बेरीज करायला शिकलो.